Wie viele Finger siehst du? [1]

Mengen

1. 4

2. 5

3. 2

4. 2

5. 2

6. 2

7. 4

8. 5

9. 4

10. 3

11. 0

12. 2

13. 5

14. 3

15. 2

16. 0

Wie viele Finger siehst du? [1] | ANTWORTEN

Mengen

1. 4

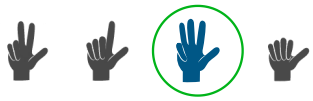

2. 5

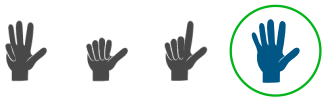

3. 2

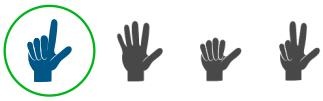

4. 2

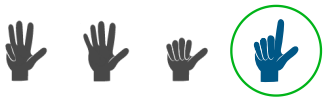

5. 2

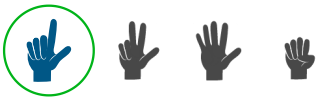

6. 2

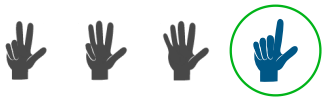

7. 4

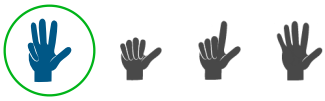

8. 5

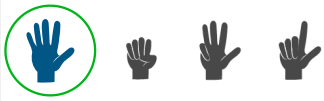

9. 4

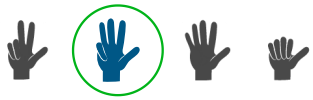

10. 3

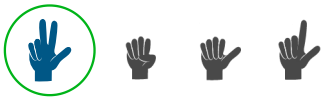

11. 0

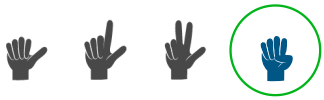

12. 2

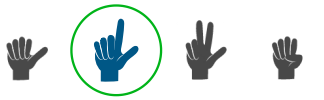

13. 5

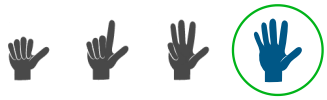

14. 3

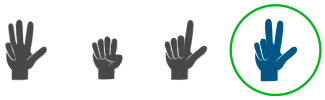

15. 2

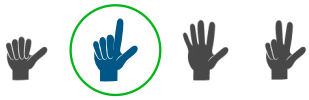

16. 0

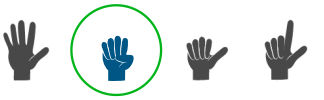