Wie viele Finger siehst du? [4]

Mengen

1. 4

2. 3

3. 2

4. 2

5. 3

6. 0

7. 3

8. 3

9. 5

10. 0

11. 3

12. 4

13. 1

14. 2

15. 3

16. 3

Wie viele Finger siehst du? [4] | ANTWORTEN

Mengen

1. 4

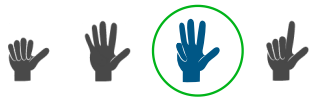

2. 3

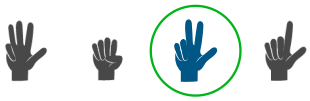

3. 2

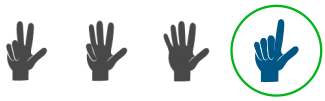

4. 2

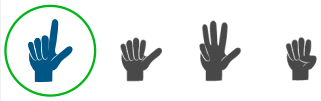

5. 3

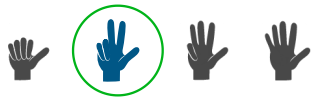

6. 0

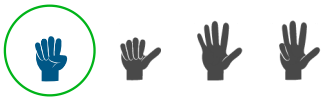

7. 3

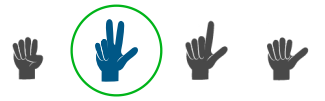

8. 3

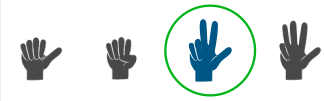

9. 5

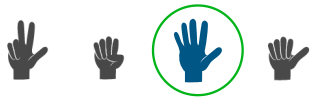

10. 0

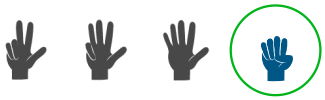

11. 3

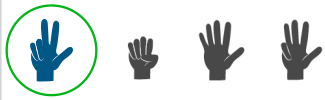

12. 4

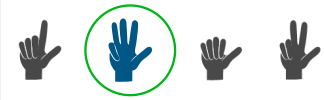

13. 1

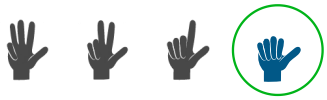

14. 2

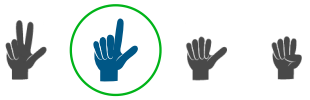

15. 3

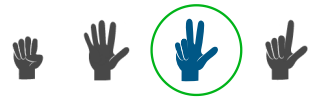

16. 3

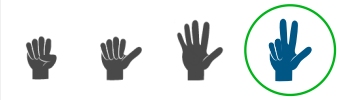