Wie viele Perlen zählst du bis zum Pfeil?

Mengen

1. 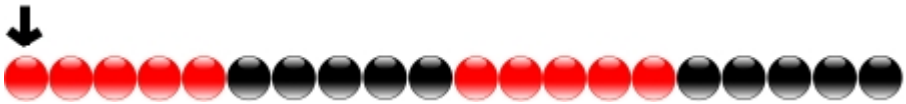 ..... Perlen

2. 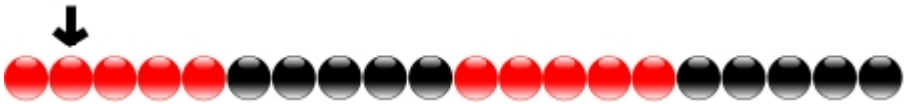 ..... Perlen

3. 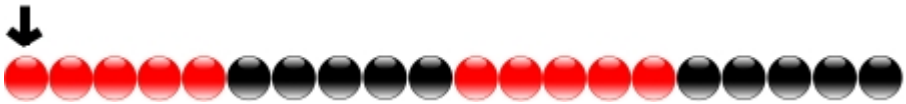 ..... Perlen

4. 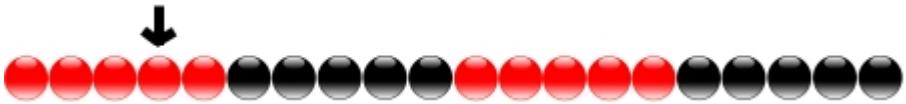 ..... Perlen

5. 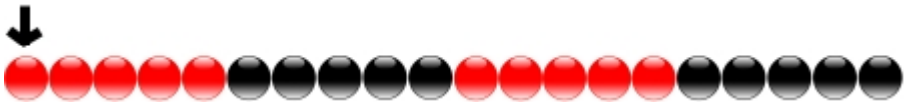 ..... Perlen

6. 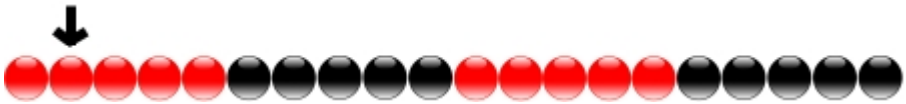 ..... Perlen

7. 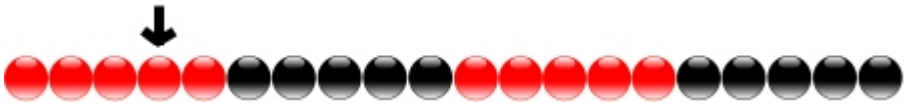 ..... Perlen

8. 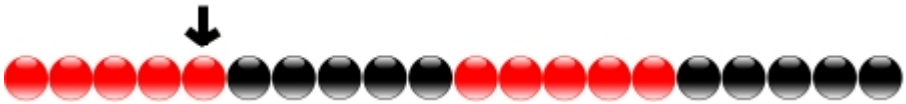 ..... Perlen

9. 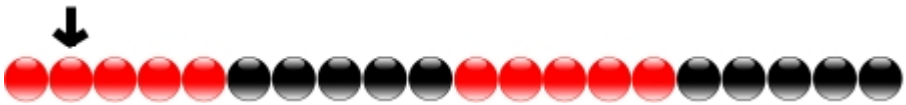 ..... Perlen

10. 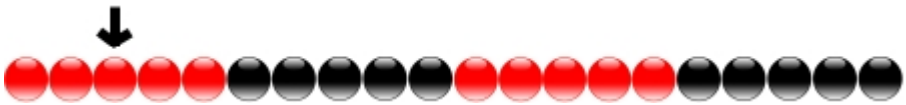 ..... Perlen

Wie viele Perlen zählst du bis zum Pfeil? | ANTWORTEN

Mengen

1. 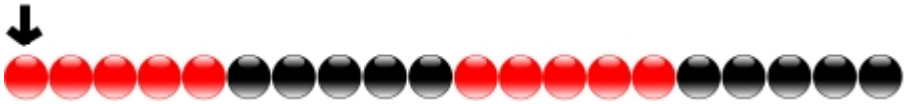 1 Perlen

2. 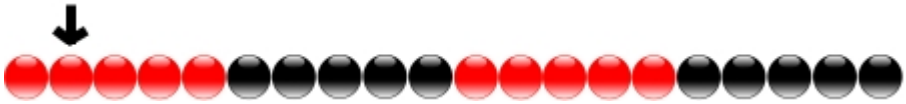 2 Perlen

3. 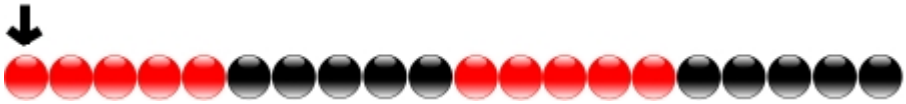 1 Perlen

4. 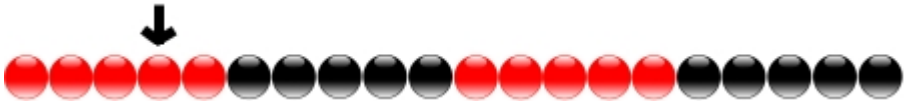 4 Perlen

5. 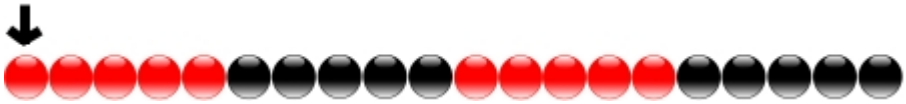 1 Perlen

6. 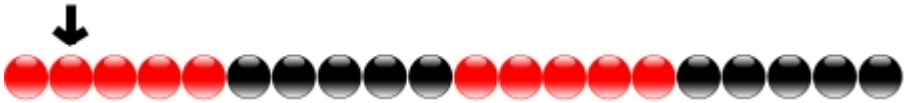 2 Perlen

7. 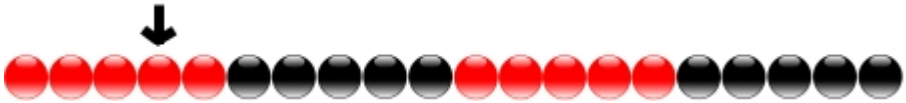 4 Perlen

8. 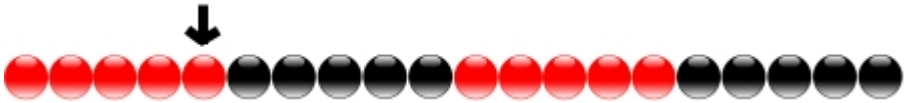 5 Perlen

9. 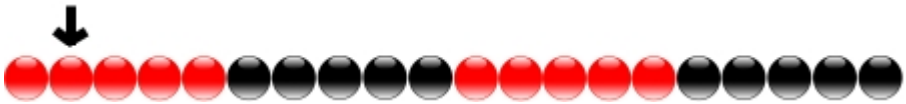 2 Perlen

10. 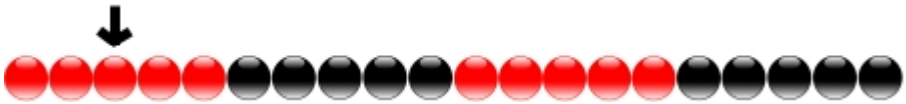 3 Perlen